Hvem får tallet med minst verdi?

Spill sammen to og to. Dere trenger tre terninger.
Bytt på å kaste terningene. Lag et tall med lavest mulig verdi.
Hvilket siffer skal vise hundrerne? Hvilket siffer skal vise tierne? Hvilket siffer skal vise enerne?
<u>TIPS</u>: Verdien til sifferet bestemmes av hvilken plass sifferet står på!

Hundrere	Tiere	Enere	Tall

Den som fikk tallet med lavest verdi var:

© www.undervisningsmetoder.com

Hvem får tallet med størst verdi?

Spill sammen to og to. Dere trenger tre terninger.
Bytt på å kaste terningene. Lag et tall med størst mulig verdi.
Hvilket siffer skal vise hundrerne? Hvilket siffer skal vise tierne? Hvilket siffer skal vise enerne?
<u>TIPS</u>: Verdien til sifferet bestemmes av hvilken plass sifferet står på!

Hundrere	Tiere	Enere	Tall

Den som fikk tallet med størst verdi var:

© www.undervisningsmetoder.com